取り組んだ日　　月　　日

2年 10 (1)	はこの形	＿＿年 ＿＿組 名前

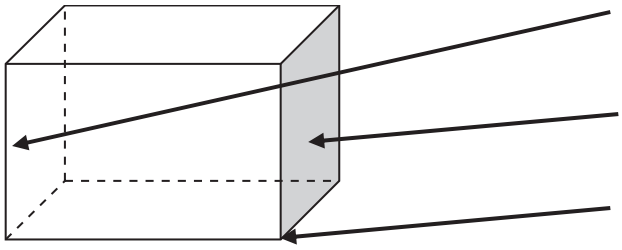

つぎのはこの矢じるしのぶ分の名前をかきましょう。

（　　）

（　　）

（　　）

組み立てるとはこになるものをえらびましょう。

（あ）

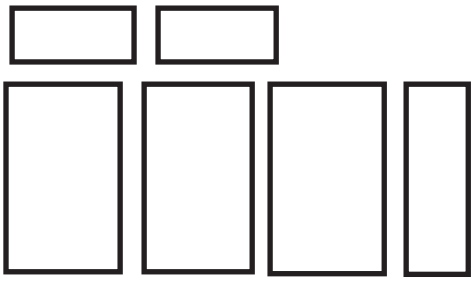

（い）

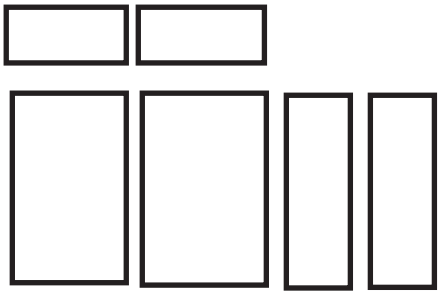

（う）

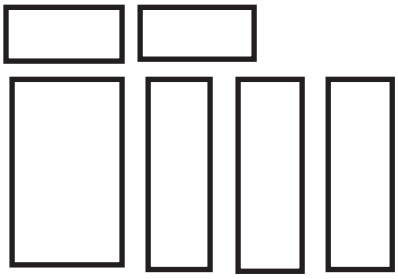

（え）

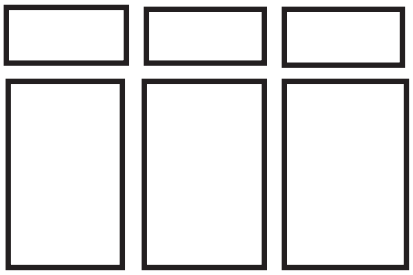

取り組んだ日　　月　　日

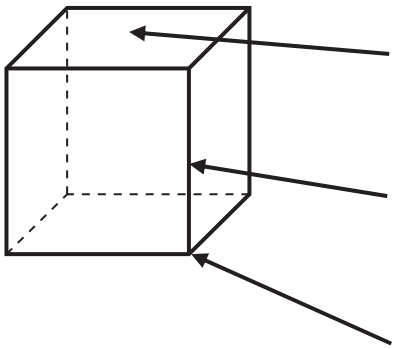

2年 10 (2)	はこの形	＿＿年 ＿＿組 名前

つぎのはこはさいころの形をしています。
（　　）に当てはまる言葉や数を書きましょう。

（　　）といい、
同じかたちのものは（　　）まいある。

（　　）といい、
同じ長さのものは（　　）本ある。

（　　）といい、（　　）こある。

組み立ててはこになるものをすべてえらびましょう。

（あ）

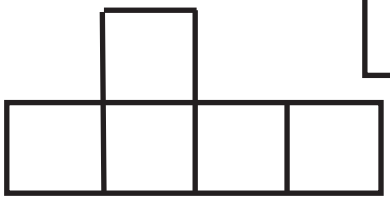

（い）

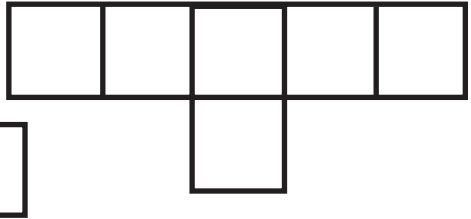

（う）

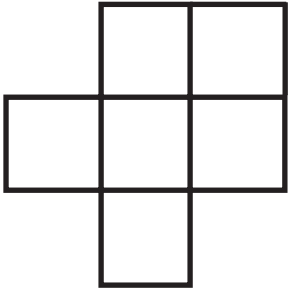

（え）

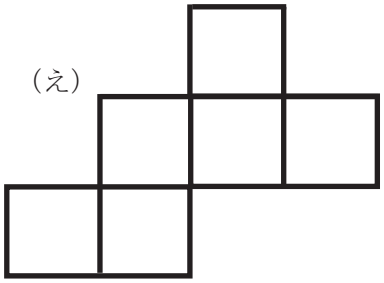

（お）

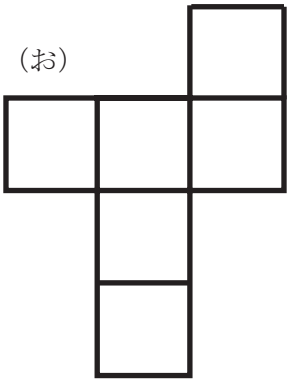

（か）

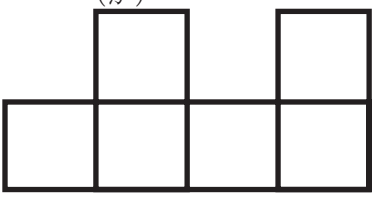

取り組んだ日　　月　　日

2年 10 (3)	はこの形	＿＿年 ＿＿組 名前

たりないめんをたして、はこをかんせいさせましょう。

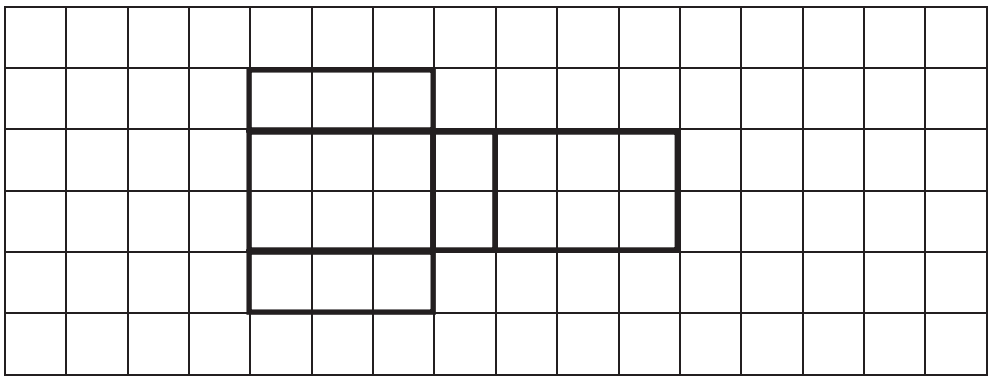

はこをかんせいさせるには、どのめんがいくつひつようですか。

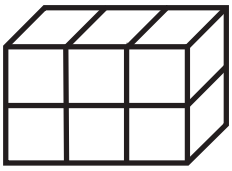

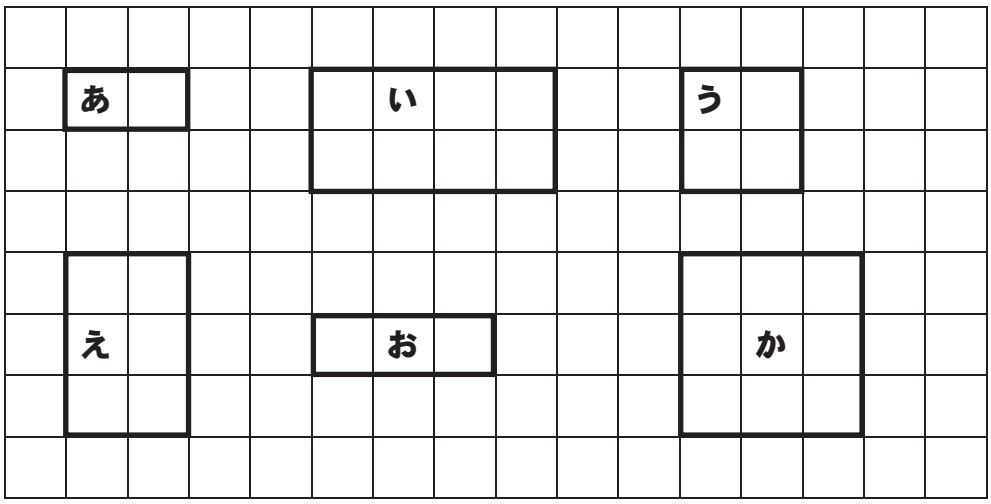